Université d'Ottawa
Faculté de génie

Département de
Génie Civil

University of Ottawa
Faculty of Engineering

Department of
Civil Engineering

uOttawa

L'Université canadienne
Canada's university

CVG 1507: Examen partiel
vendredi 4 mars 2016

Durée de l'examen: 1:30
Calculatrices non-programmables permises

Question	Points
1	20
2	20
3	20
Total	60

Nom:_____

Numéro d'étudiant: _____

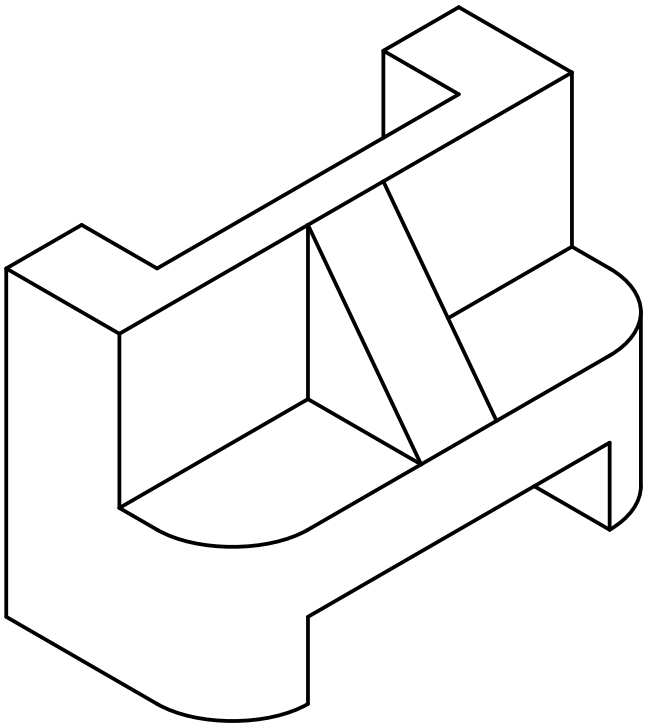

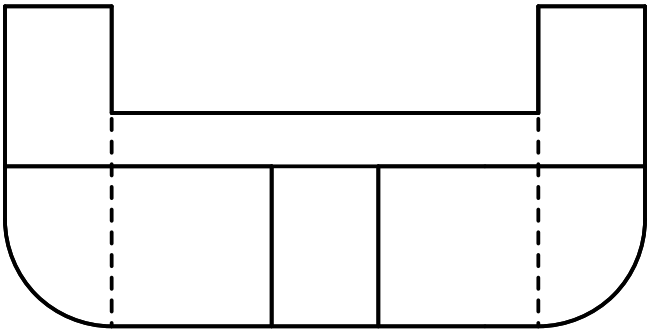

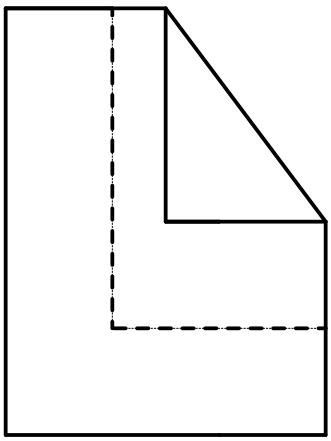

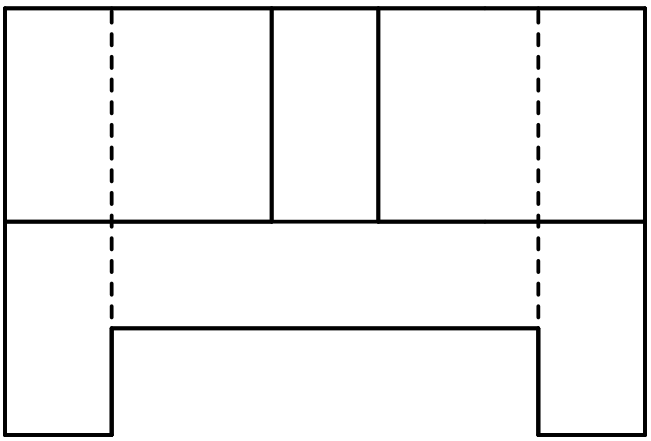

Q1 Dessinez les projections ortogonales de l'objet illustré ci-dessus.

TITRE :

Projections orthogonales

Dessine par:

Verifie par:

Echelle :

Section :

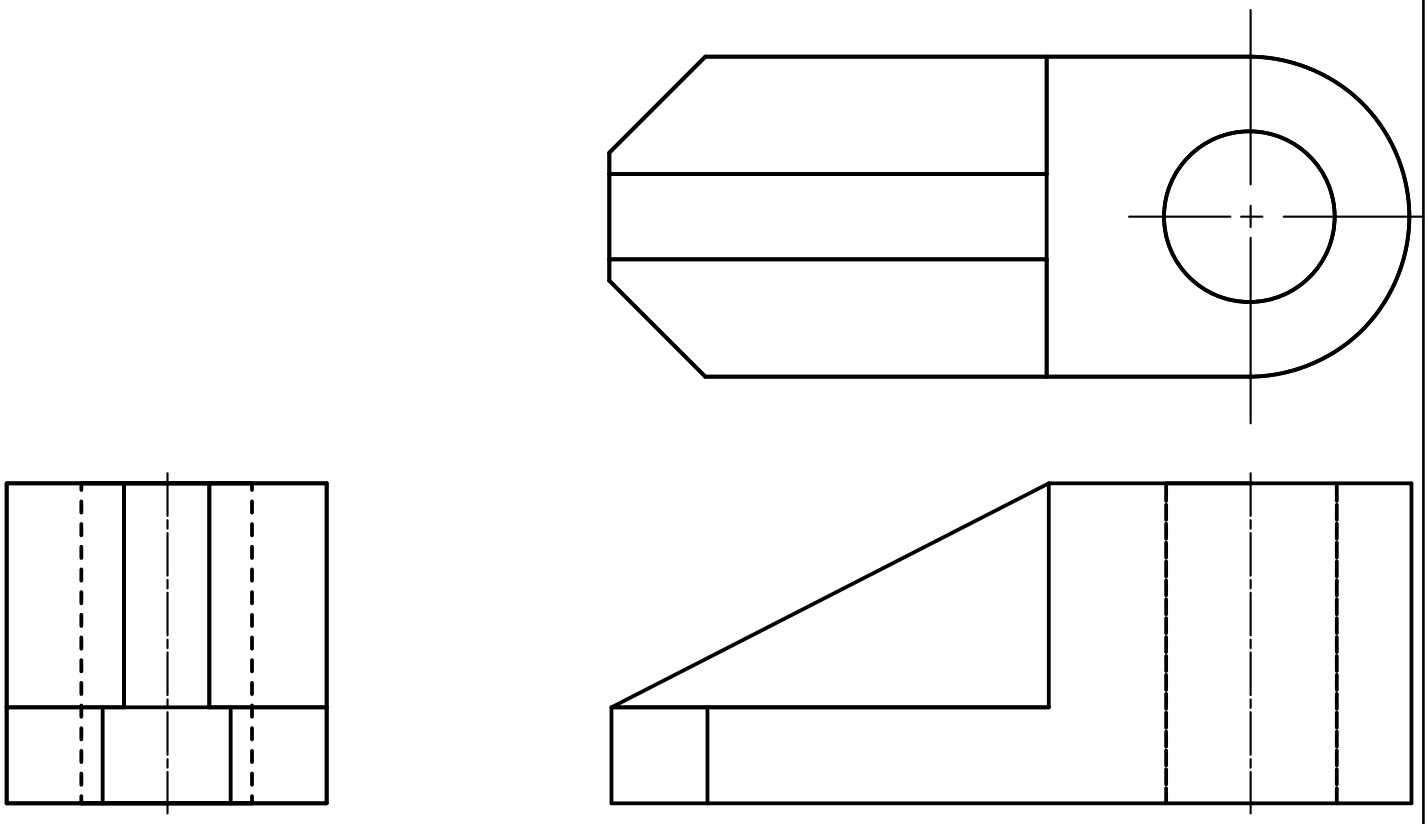

Q2.

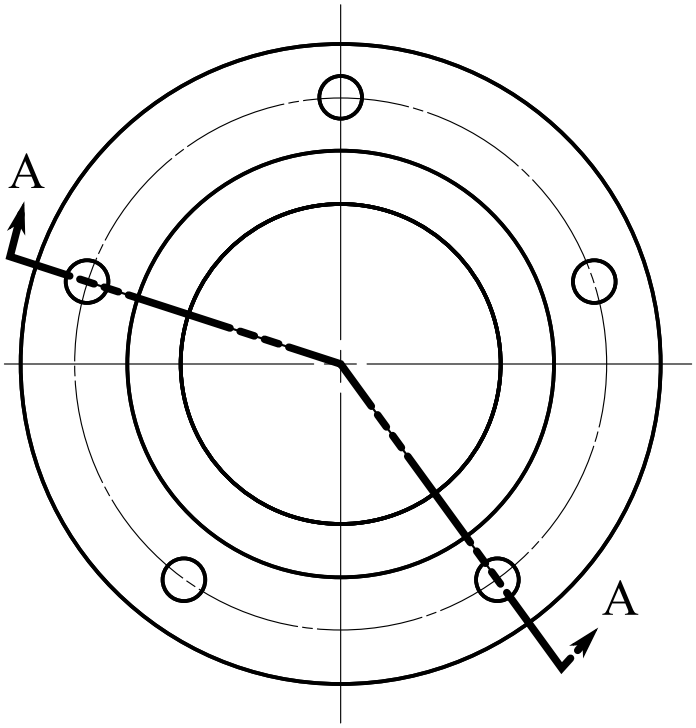

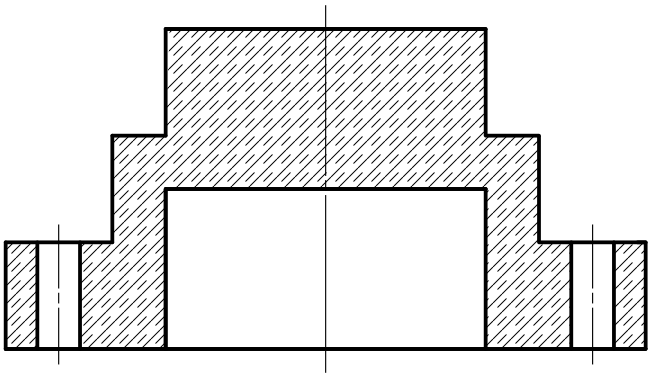

Dessinez la vue manquante de ci-dessus.

TITRE:	Vue Manquante
Dessine par:	
Verifie par:	
Echelle :	
Section :	

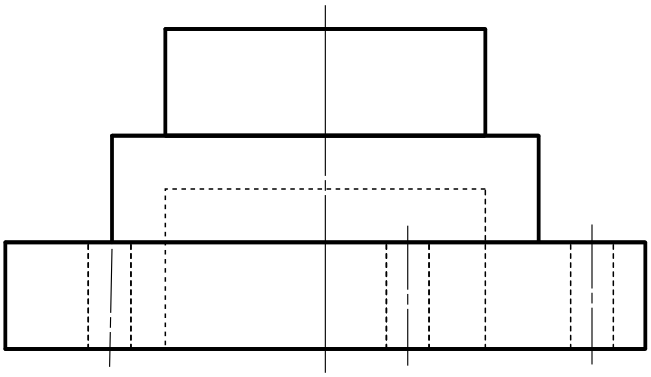

Q3 Dessinez la section indiquée sur la vue de plan.

TITRE:

Section

Dessine par:

Verifie par:

Echelle :

Section :